TaskMagic3

Dominoes

Il est deux heures.	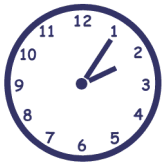	Quelle heure est-il?	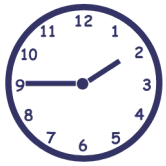
Il est trois heures moins dix.	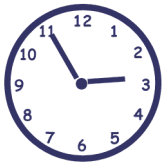	Il est trois heures moins vingt-cinq.	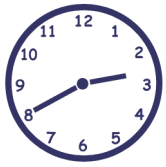
Il est deux heures et quart.	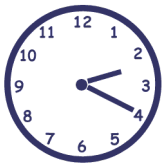	Il est trois heures.	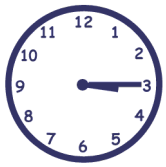
Il est deux heures moins le quart.	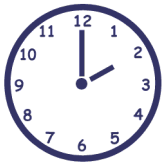	Il est deux heures cinq.	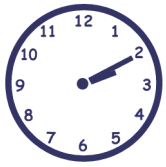
Il est trois heures et quart.	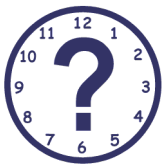	Il est trois heures moins cinq.	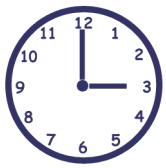
Il est trois heures moins le quart.	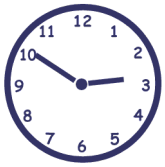	Il est trois heures moins vingt.	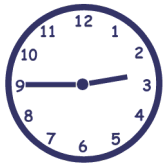
Il est deux heures vingt.	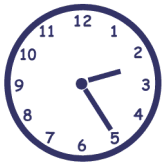	Il est deux heures dix.	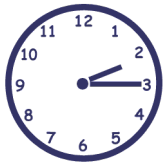
Il est deux heures et demie.	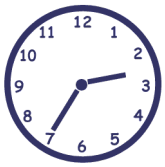	Il est deux heures vingt-cinq.	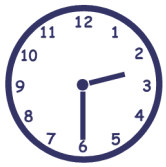